Matematika

Týždeň: **04.05. 2020 – 07.05.2020**

Téma: **Čítanie a písanie čísla 6. Prirodzené čísla 1až 10.Rovinné útvary.**

Pondelok 04.05.2020

1. **Prečítaj báseň. O akom čísle sa v básni rozpráva?**

Narcis to je kvietok jarný,
lístočkov má šesť.
Príroda nám oznamuje -
aha, pozri, krása tu je.

2.

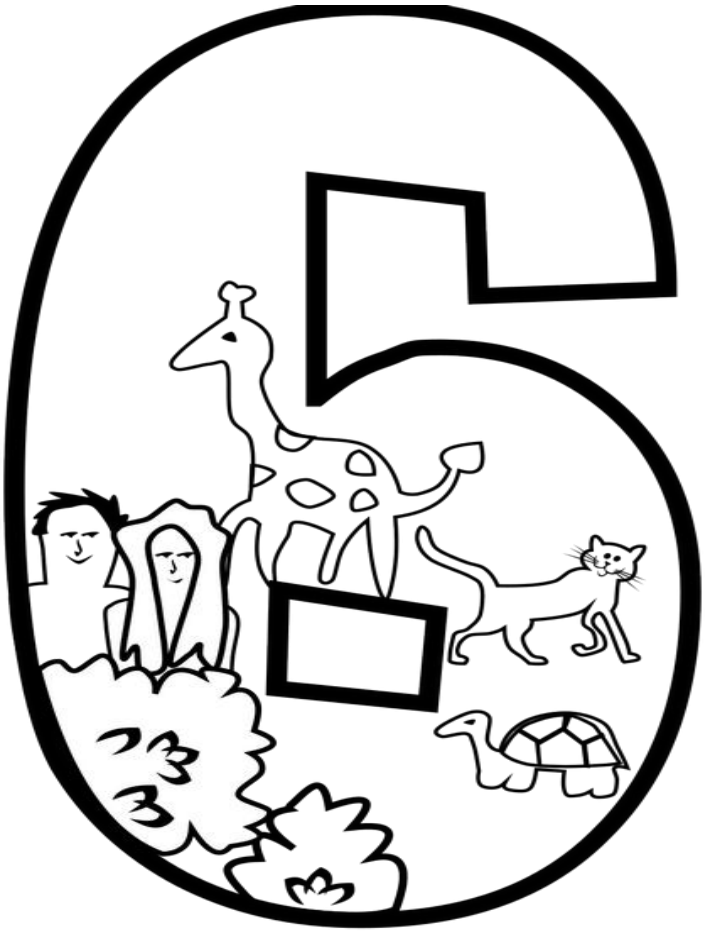

Obrázok vymaľuj.

3.

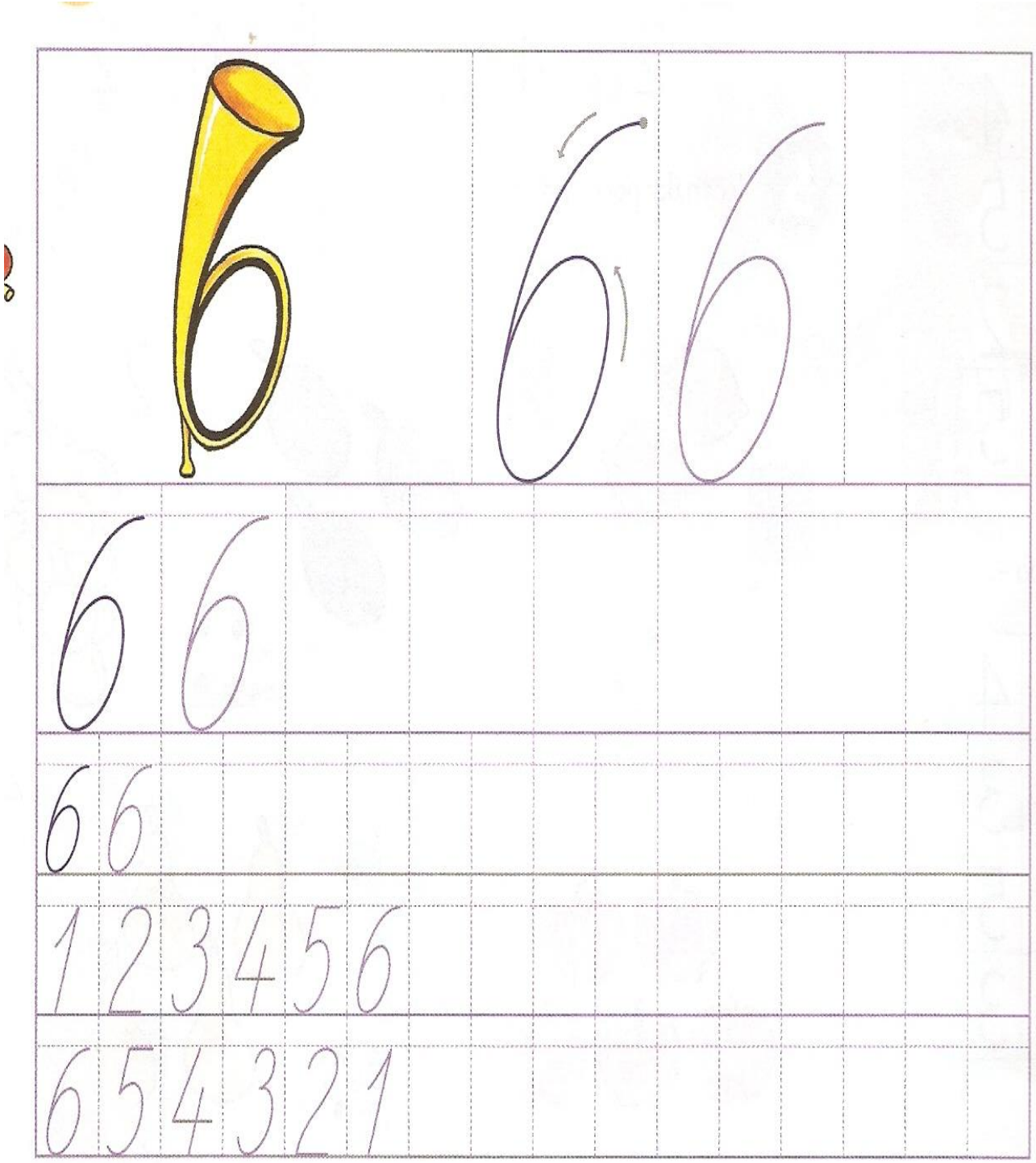

Napíš.

Utorok 05.05.2020

4.

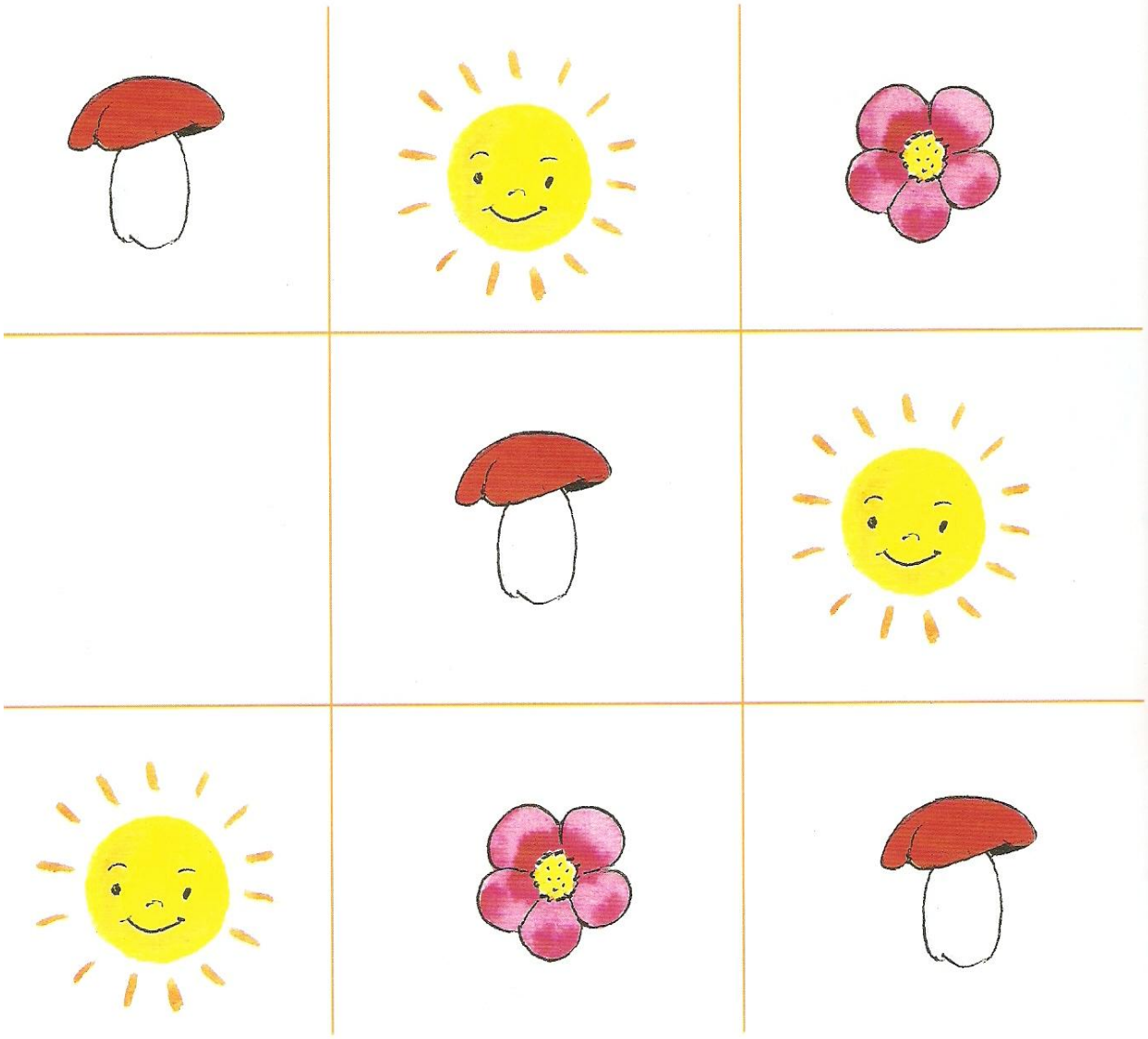

V tejto tabuľke sú v zvislých a vodorovných riadkoch umiestnené tri rôzne predmety. V jednom štvorčeku predmet chýba. Aby obrázok tvoril logický celok, musí sa do štvorčeka domaľovať ? Obrázok domaľuj.

5.

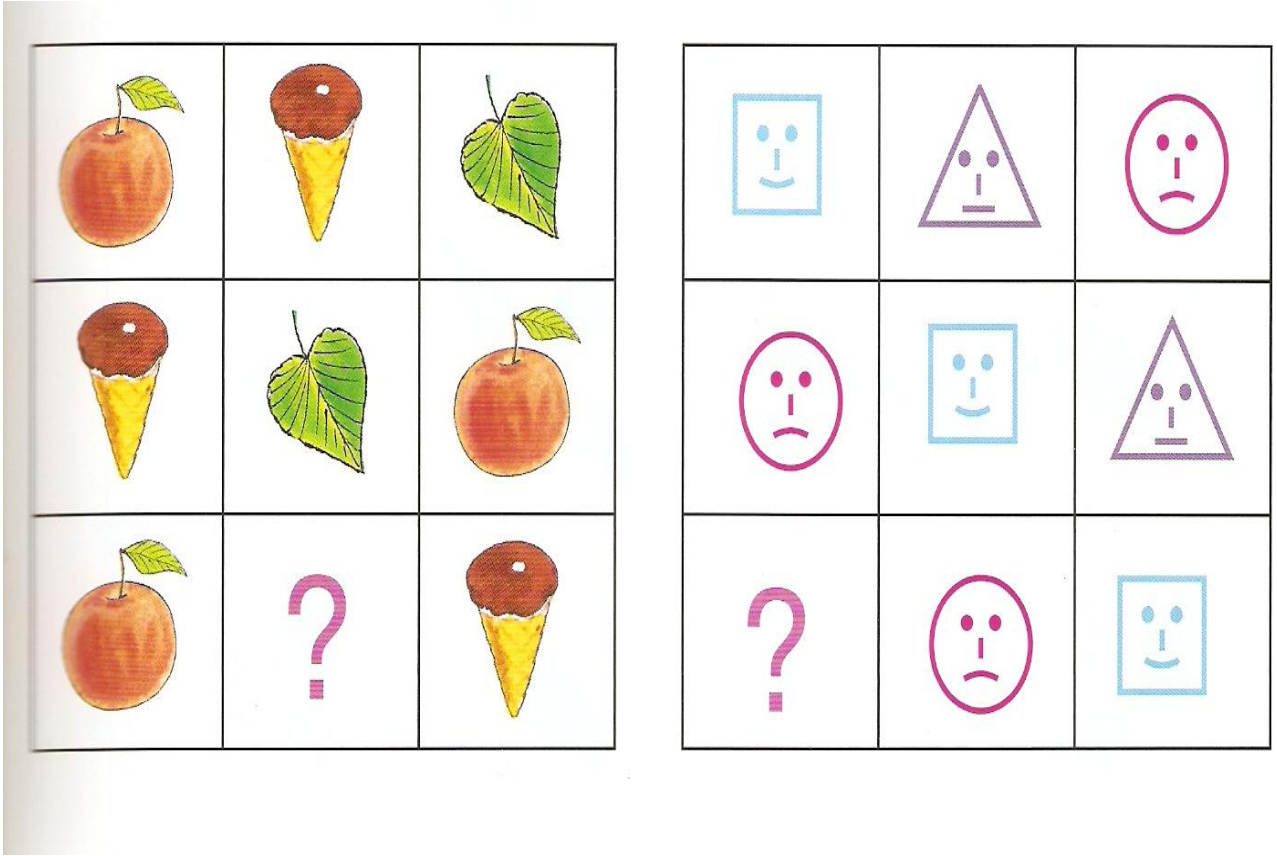

Urči, aký tvar patrí namiesto otáznika v každej úlohe. Pod okienko s otáznikom nakresli.

6.

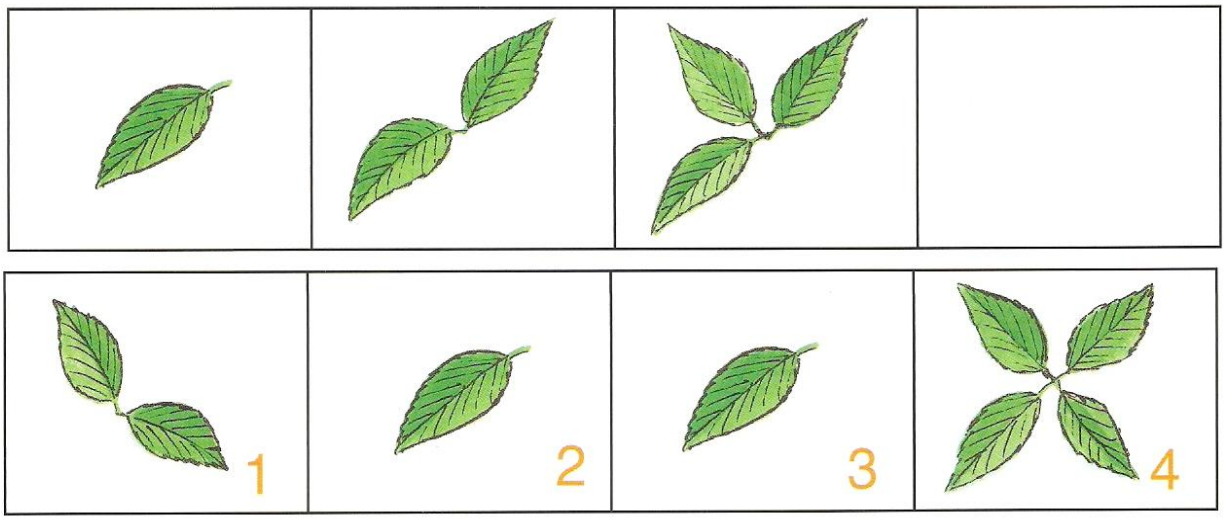

Nahraď prázdny štvorec správnym obrázkom s číslom.
Vysvetli svoju voľbu.

Streda 06.05.2020

7. **Vypočítaj príklady na sčítanie.**

5+2=

4+4=

8+1=

9+1=

2+0=

5+5=

8+2=

6+3=

8. **Vypočítaj príklady na odčítanie.**

8-2=

7-4=

9-2=

8-8=

5-5=

4-3=

7-6=

8-3=

9.

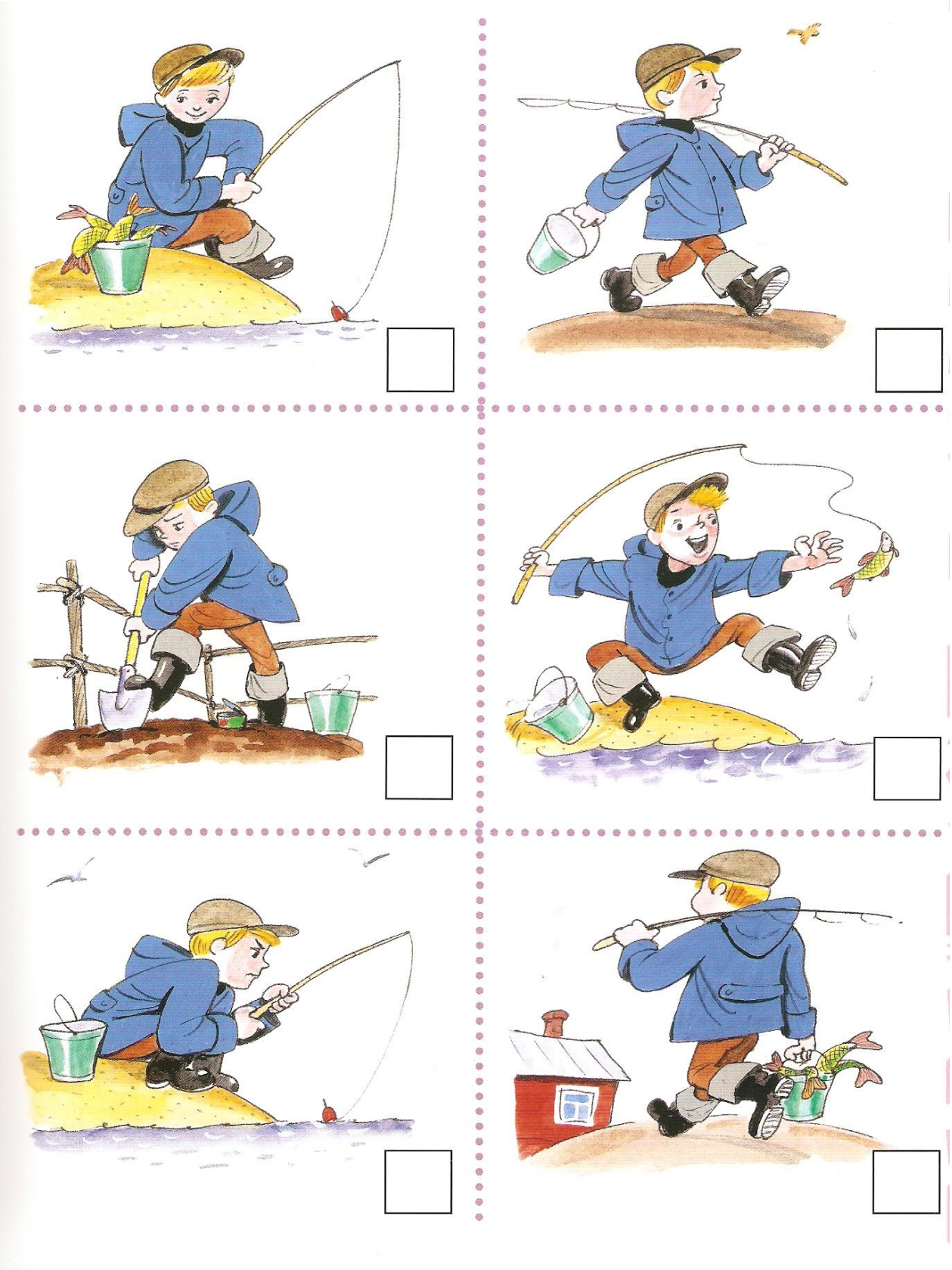

Pozri si obrázky. Zoraď ich tak, ako idú za sebou (očísluj si ich) a vymysli si príbeh.

Štvrtok 07.05.2020

10.

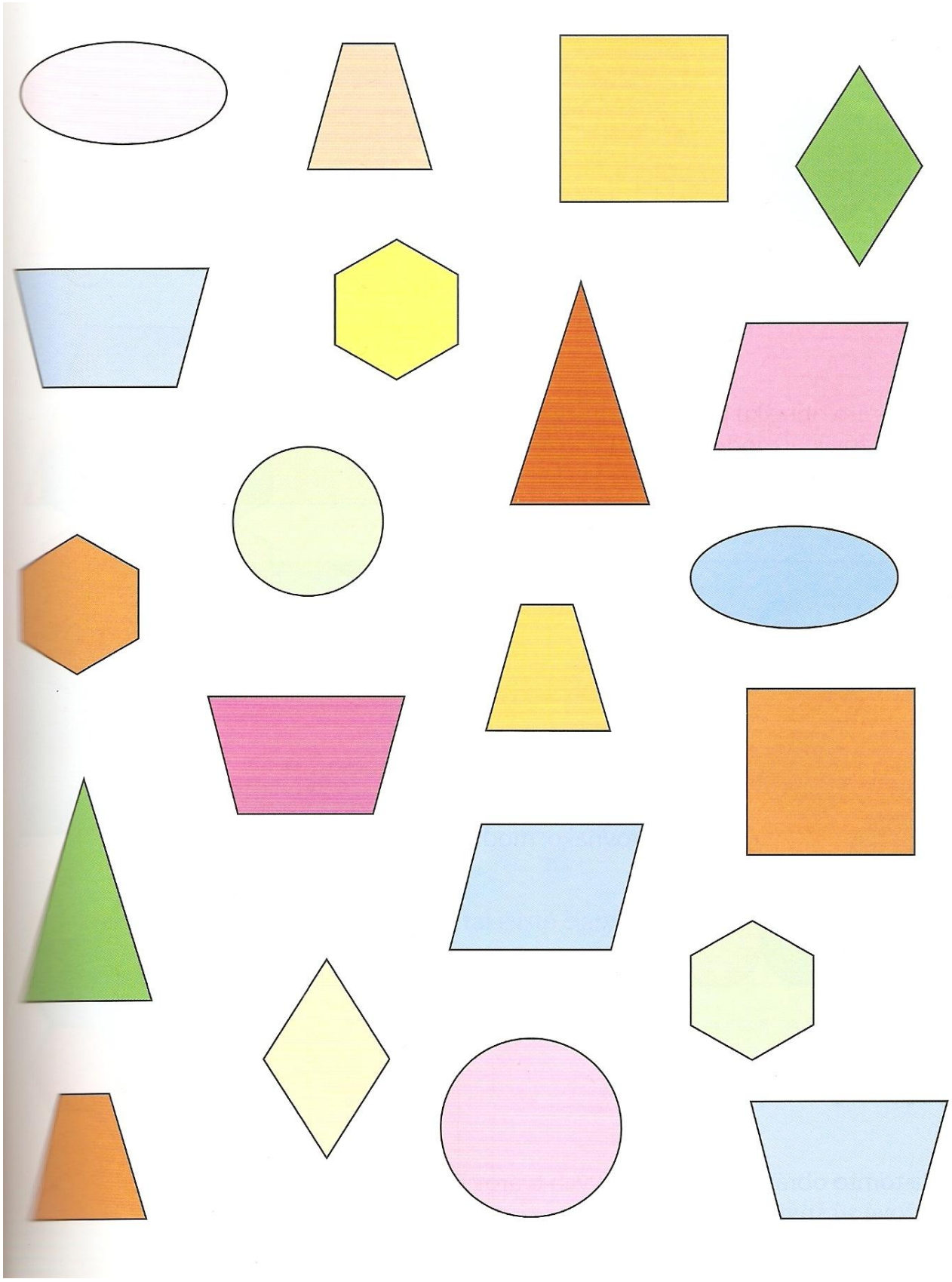

Nájdi na tomto obrázku rovnaké tvary.

11.

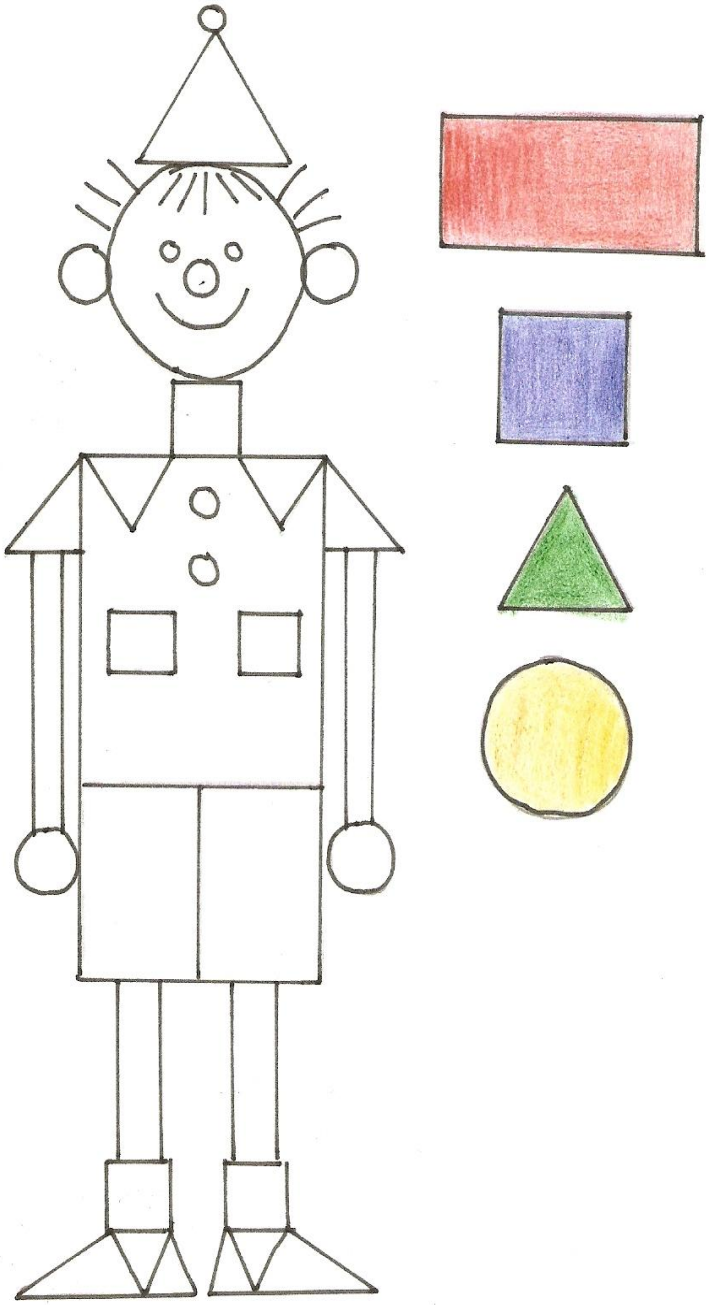

Na pracovnom liste je postava zložená z geometrických útvarov. Obdĺžniky vyfarbi načerveno, štvorce namodro, trojuholníky nazeleno a kruhy nažlto.